Mathematik

Name: ..... Vorname: .....

Prüfungsnummer: ..... Schule: .....

Allgemeine Hinweise:

- Du hast 60 Minuten Zeit.
- Löse die Aufgaben direkt auf das Aufgabenblatt. Reicht der Platz bei einer Aufgabe nicht, fährst du auf der letzten Seite weiter.
- Du musst Ausrechnungen und Zwischenresultate aufschreiben, damit der Lösungsweg verständlich ist; sonst erhältst du keine Punkte.
- Antwortsätze sind nicht verlangt. Kennzeichne aber die Ergebnisse deutlich und notiere sie mit der passenden Masseinheit.
- Du darfst die Aufgaben in beliebiger Reihenfolge lösen.
- Du darfst weder Taschenrechner noch andere elektronische Hilfsmittel verwenden.
- Bei der Aufgabe 9 darfst du die Würfelnetze weder ausschneiden noch nachbilden.

Bitte nicht ausfüllen!

Aufgabe	1	2	3	4	5	6	7	8	9	**Total**	**Note**
Maximale Punktzahl	4	4	4	4	4	4	4	4	4	**36**	
Erreichte Punktzahl											

1. a) Gib das Ergebnis in min und s an: $(7\,\text{min}\ 39\,\text{s} : 17) + 19\frac{7}{12}\,\text{min}$

b) Gib die Lösung in kg und g an: $7\frac{13}{50}\,\text{kg} - 3.18\,\text{kg} + \square = 6024\,\text{g}$

2. Gib die Lösung als Dezimalzahl an: $(2\frac{11}{25} \cdot 12) - (72.67 : 13) = 28\frac{3}{8} - \square$

3. Von seinem Feriengeld von 84 Franken hat Tim bereits $\frac{3}{7}$ aufgebraucht. Vom Rest plant er, $\frac{2}{3}$ für einen neuen Fussball auszugeben. Zu seiner Überraschung kostet der Fussball weniger als erwartet. Nach dem Kauf hat er noch 20 Franken von seinem Feriengeld. Wie viele Franken ist der Fussball günstiger als erwartet?

4. Am Sporttag rennen Melanie und Stefanie gemeinsam den 200-Meter-Lauf. Melanie legt 80 m in 14 s zurück, und Stefanie braucht für 30 m 6 s. Beide halten ihre Geschwindigkeit während des ganzen Laufes ein. Wie viele Meter vom Ziel entfernt ist Stefanie, wenn Melanie die Ziellinie überquert?

5.

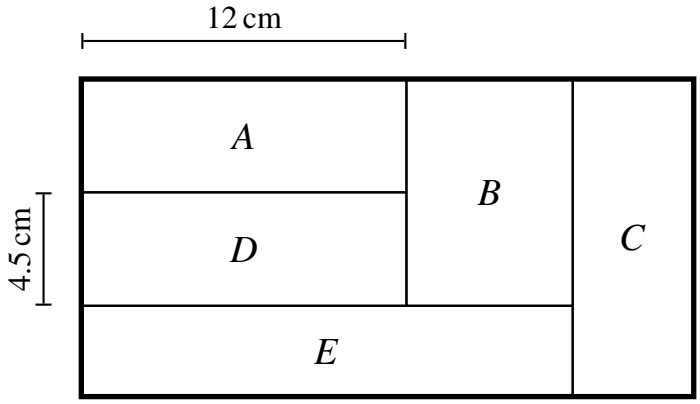

Die Rechtecke A, B, C und D haben den gleichen Umfang. Der Umfang des Rechtecks E beträgt 44 cm. Bestimme den Umfang der Gesamtfigur.

6. Ein Winzer verkauft seinen Wein in drei Flaschengrössen. Insgesamt nimmt er 7500 Fr. ein. Zuerst verkauft er 80 grosse Flaschen für je 15 Fr. Dann verkauft er mittelgrosse Flaschen für je 8 Fr. und halb so viele kleine Flaschen für je 5 Fr. Wie viele Flaschen verkauft der Winzer insgesamt?

7. Fünf Frauen aus vier Generationen treffen sich an einem Familienfest. Die Zwillinge Lea und Livia und ihre Mutter sind zusammen 63 Jahre alt. Die Grossmutter und Urgrossmutter der Zwillinge sind zusammen 169 Jahre alt. Lea, ihre Mutter, Grossmutter und Urgrossmutter sind zusammen 220 Jahre alt. Der Altersunterschied von Lea und ihrer Mutter ist gleich wie der Altersunterschied von Grossmutter und Urgrossmutter. Wie alt ist die Urgrossmutter?

8. Ein Flugzeug hatte beim Start ein Gesamtgewicht von 54 t. Davon machten die Passagiere einen Achtel und der Treibstoff einen Drittel aus. Bei der Landung nach 2340 km macht der Anteil der Passagiere einen Sechstel des Gesamtgewichts aus. Wie weit hätte das Flugzeug fliegen können, wenn es den gesamten Treibstoff aufgebraucht hätte?

9.

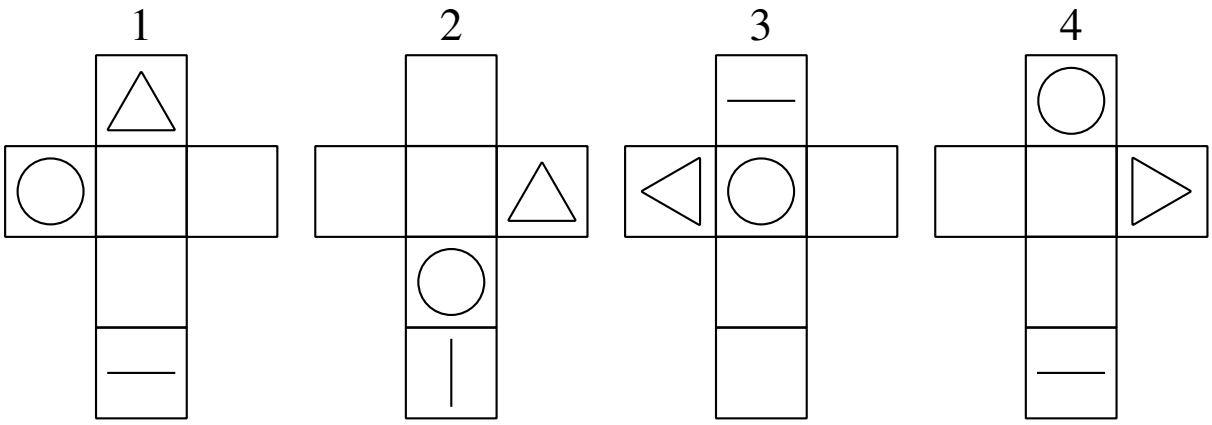

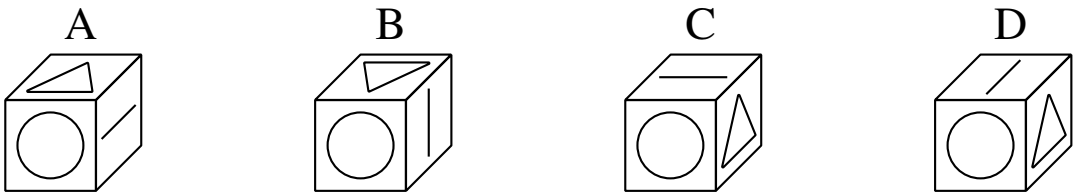

Drei der vier gezeichneten Würfelnetze 1 bis 4 gehören je zu genau einem der Würfel A bis D. Ein Würfel und ein Netz bleiben übrig. Finde die drei zueinander passenden Paare. Mache deutlich, welches Würfelnetz zu welchem Würfel gehört.

Auf dieser Seite kannst du Aufgaben weiter lösen, bei denen du zu wenig Platz hattest.
Schreibe die Aufgabennummer deutlich hin.